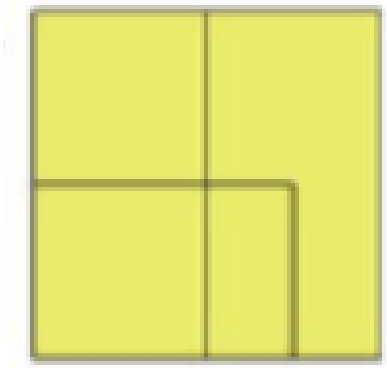

Ile prostokątów jest na rysunku?

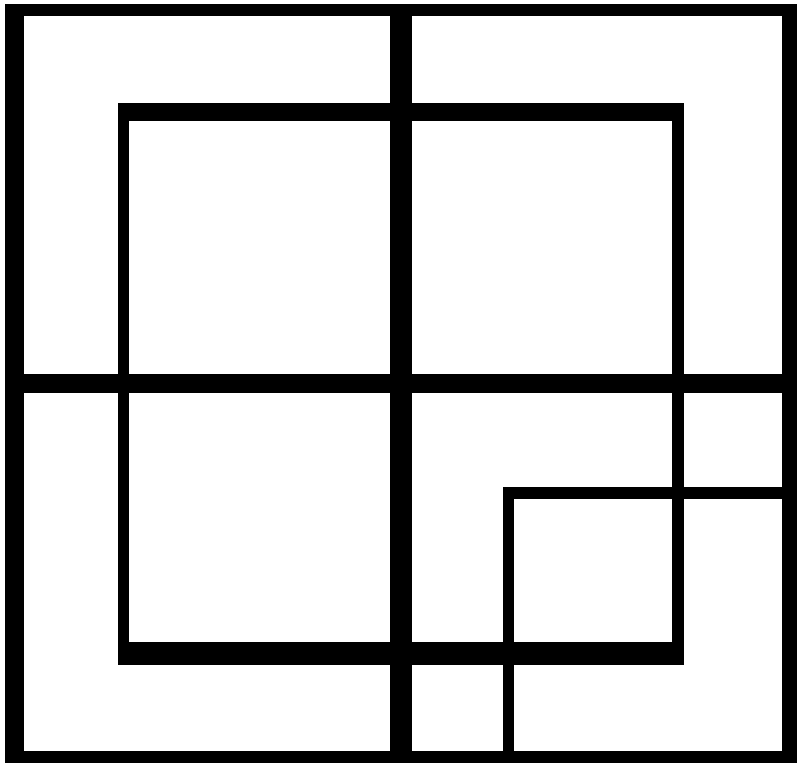

Ile jest kwadratów na rysunku?

Mamy 2023 kreski pionowe i 2024 poziome.
Ile prostokątów jest na rysunku?

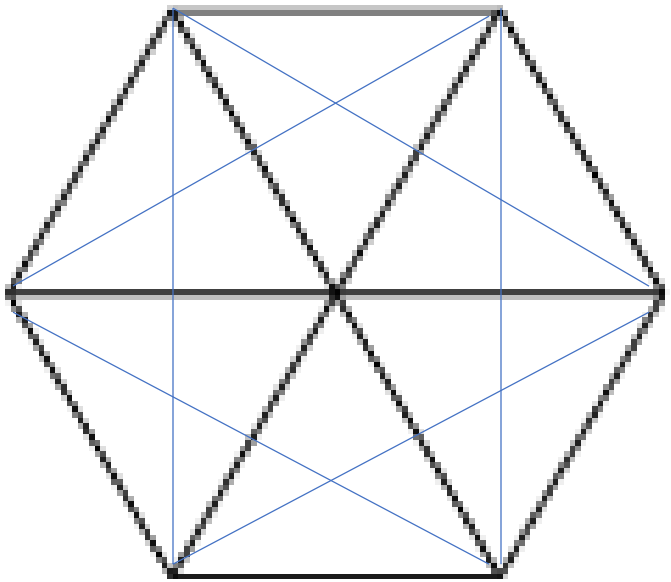

Ile równoległoboków jest na rysunku sześciokąta foremnego z przekątnymi?

EM
02

20
EW

MEMO 2023

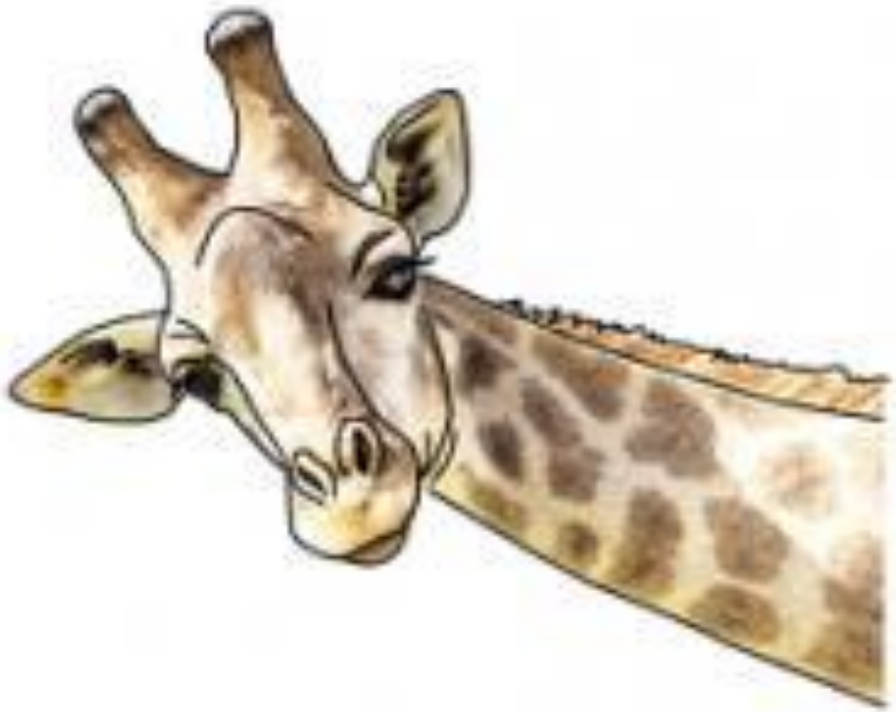

Żyrafa ma 2 rogi.

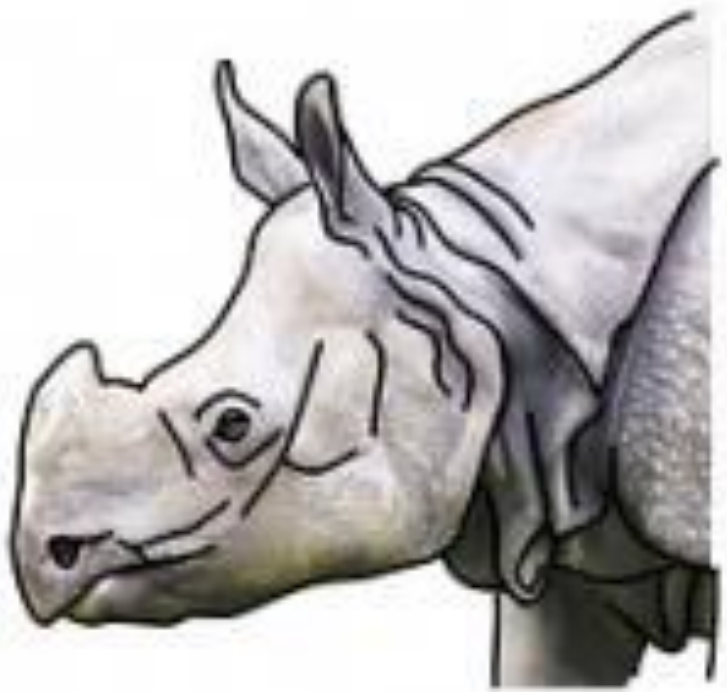

Nosorożec ma 1 róg.

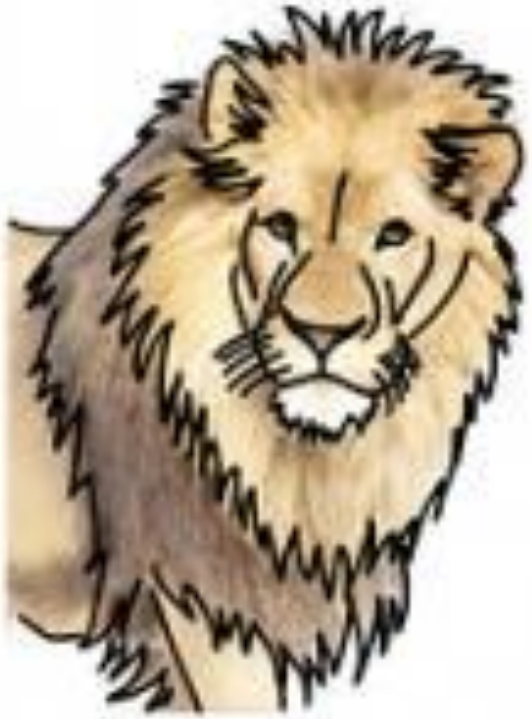

$\aleph_0$

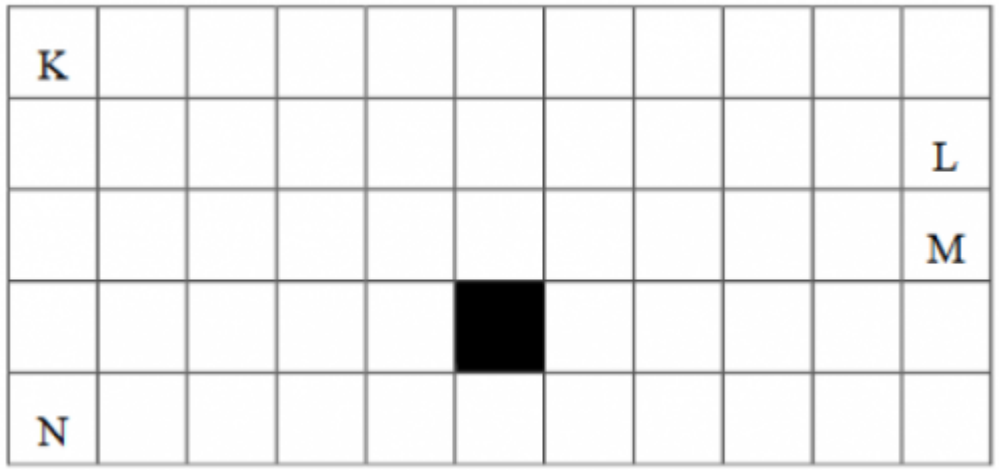

Krok polega na przeniesieniu się z kwadratu, w którym się przebywa, do kwadratu sąsiadującego bokiem. Ile jest najkrótszych dróg:

a) z kwadratu K do kwadratu L?

b) z kwadratu K do kwadratu M?

c) z kwadratu N do kwadratu M, jeśli nie wolno przejść przez czarny kwadrat?